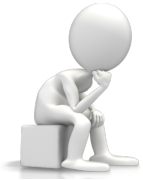

Forscherauftrag:

Bruchteile darstellen

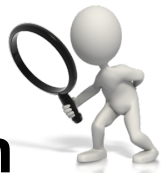

Name: ……

1. Stelle $\frac{1}{3}$ von $\frac{1}{4}$ auf verschiedene Arten bildlich dar.

2. Wie gross ist der Bruchteil $\frac{1}{3}$ von $\frac{1}{4}$?

3. Vergleiche $\frac{1}{3}$ von $\frac{1}{4}$ mit $\frac{1}{4}$ von $\frac{1}{3}$. . Was fällt dir auf?

4. Sina behauptet: „ $\frac{2}{3}$ von $\frac{3}{4}$ ist gleich viel wie $\frac{3}{4}$ von $\frac{2}{3}$.“
Stimmt das? Begründe deine Antwort.