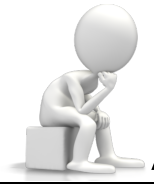

Forscherauftrag:
Addition und Subtraktion

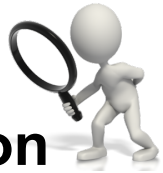

Name: ……

1. Wähle zwei Ziffernkarten aus.

0 1 2 3 4 5 6 7 8 9

Bilde die grössere Zahl.		52
Subtrahiere von der grösseren Zahl die kleinere.	52 – 25 =	27
Addiere zum Ergebnis die Umkehrzahl.	27 + 72 =	99

Verfahre ebenso mit eigenen Zahlen.

2. Was fällt dir auf?

3. Welche Zahlen erhältst du jeweils im Zwischenergebnis?

4. Welche Zahlen führen zum gleichen Zwischenergebnis?